# 3 どの部分でしょう②

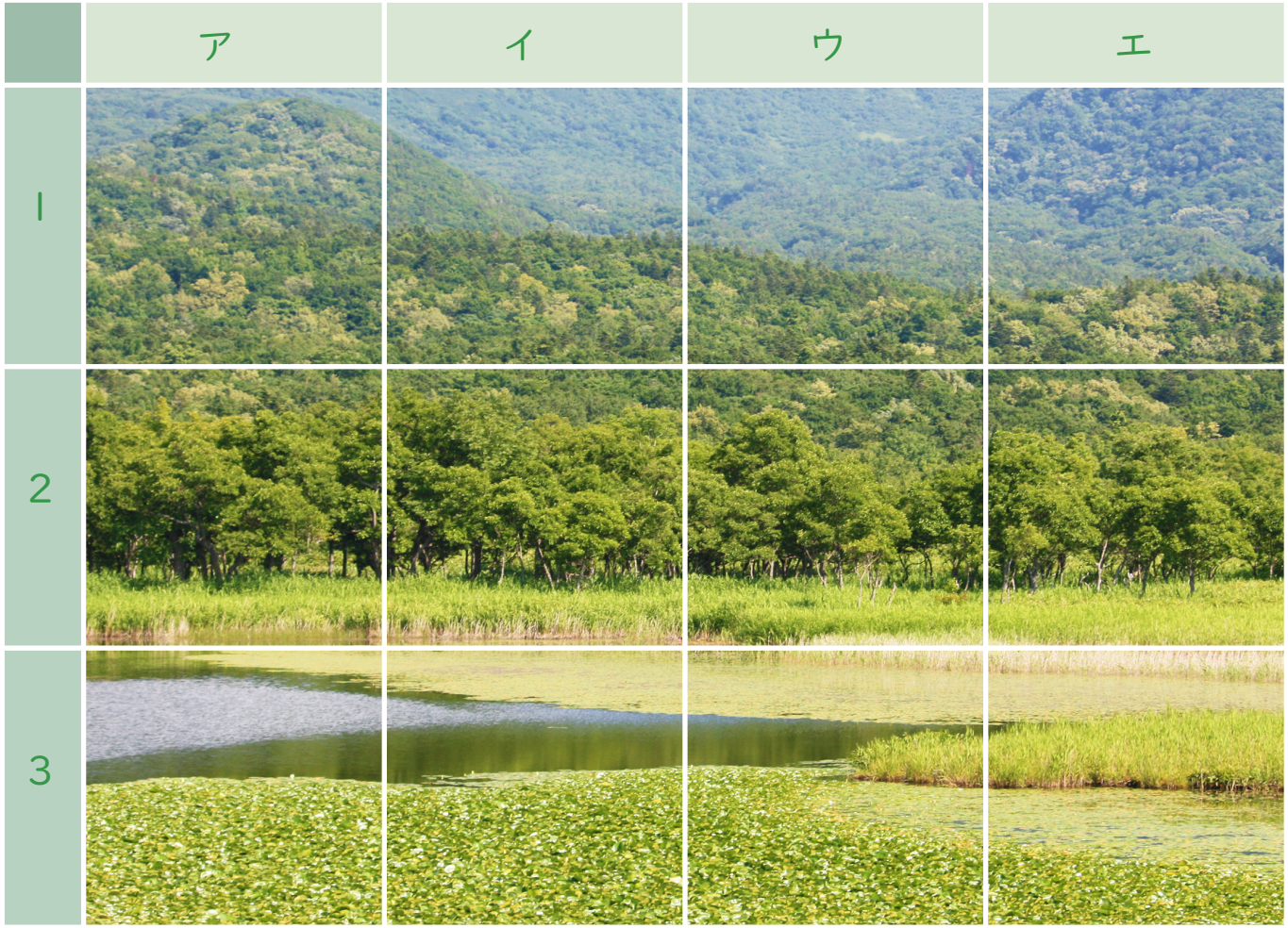

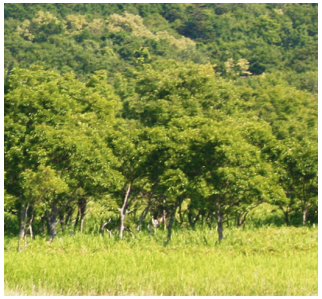

ねん　　くみ　なまえ

右の写真は左のどの部分でしょうか？カタカナと数字で答えましょう

答え

| カタカナ | 数字 |
| --- | --- |
| | |