1 かぞえる

ねん　くみ　なまえ

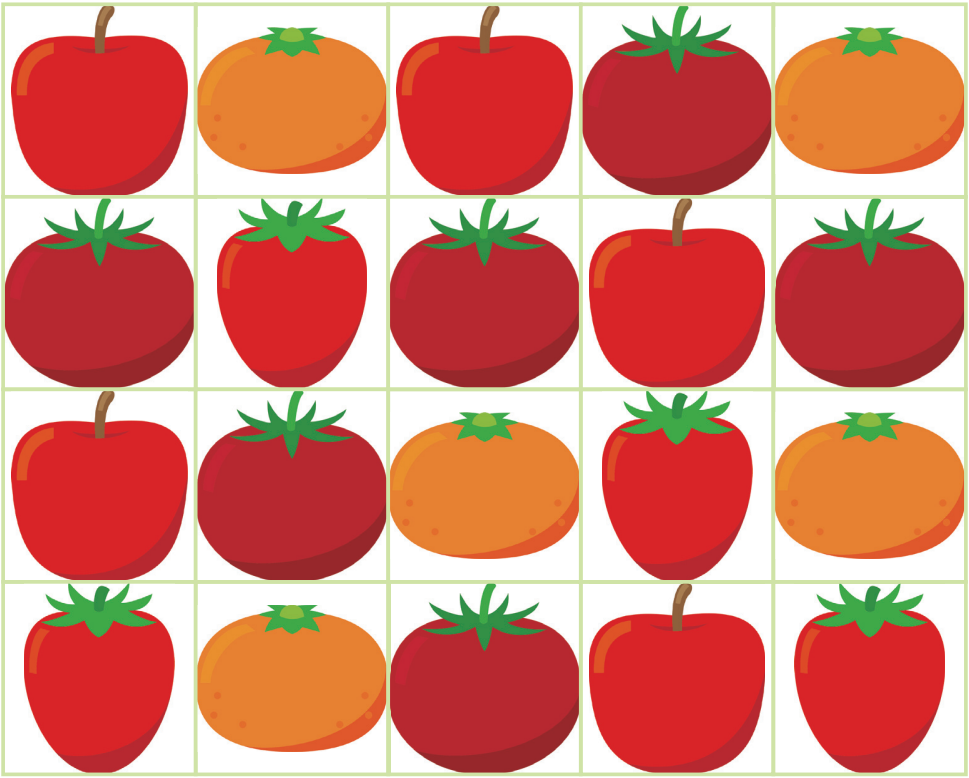

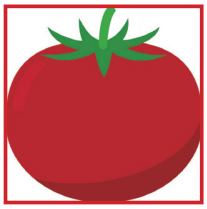

【問題】 右側の赤いマスと同じ絵や記号や文字の数をかぞえて□に書きましょう。

の数

こたえ

こ

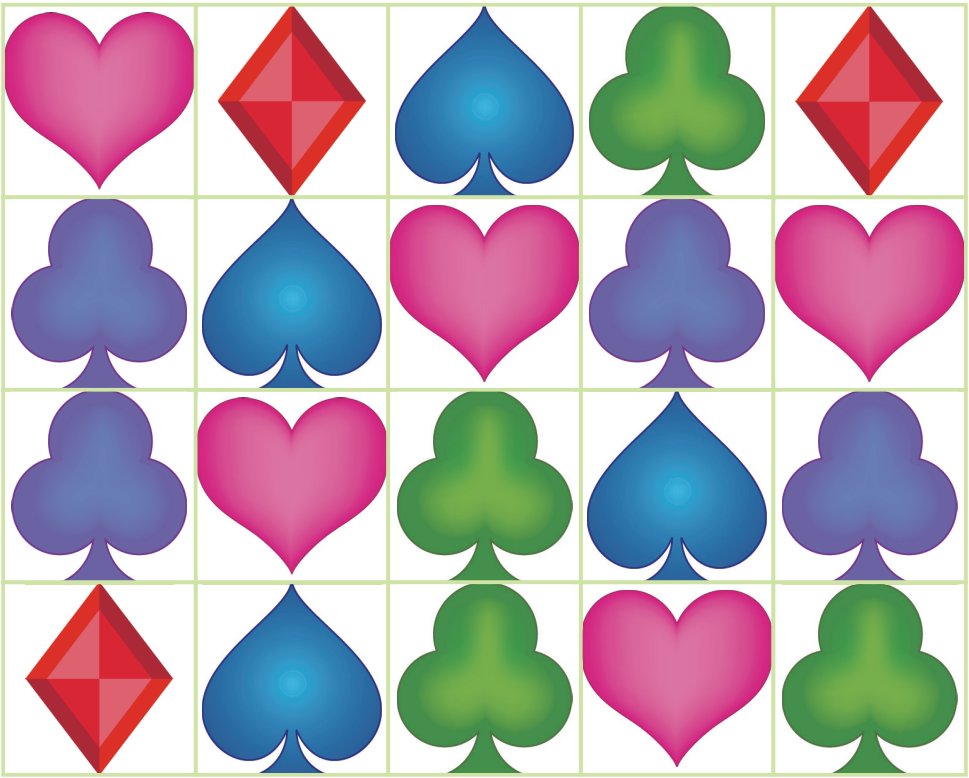

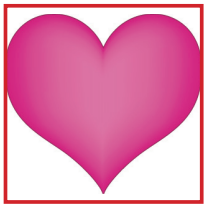

の数

こたえ

こ

かかった時間　分　秒

kyozaisupport.com